1 Op de weegschaal

Hoeveel stukjes watermeloen moet je toevoegen om de weegschalen opnieuw in evenwicht te brengen? Teken het juiste aantal.

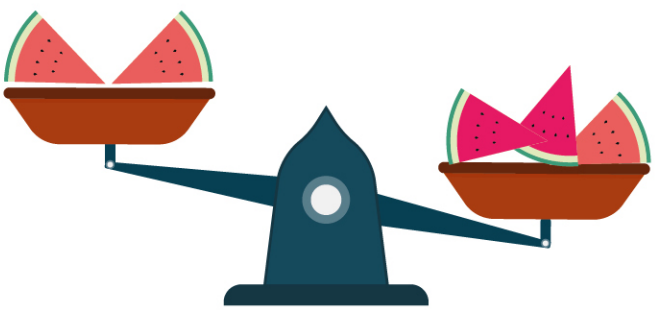

A

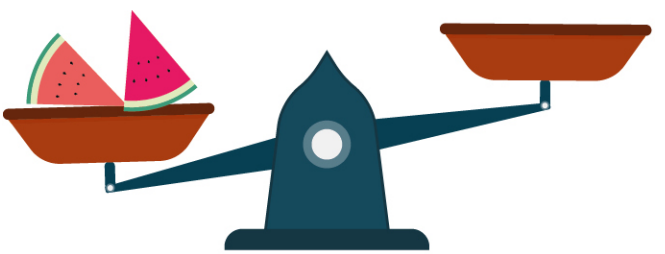

B

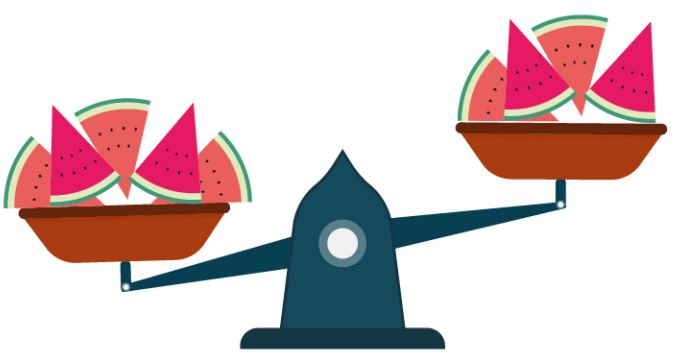

C

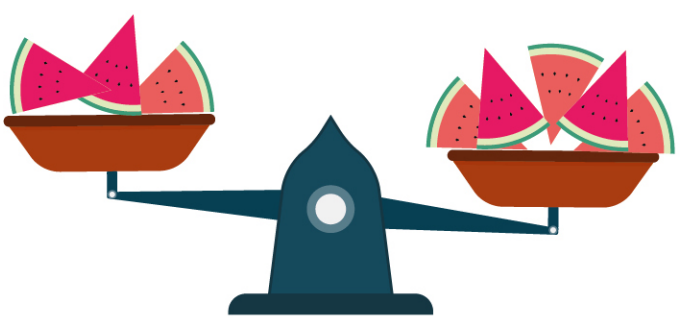

D

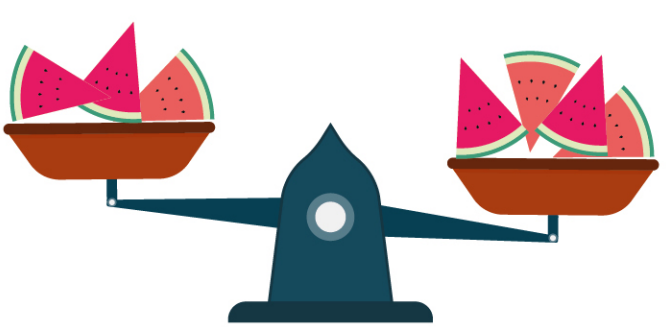

E

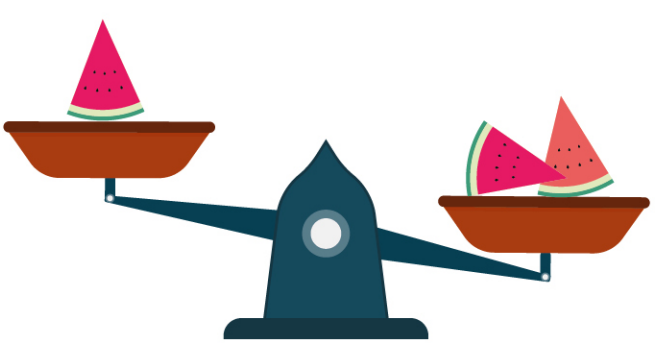

F

2

Door het doolhof

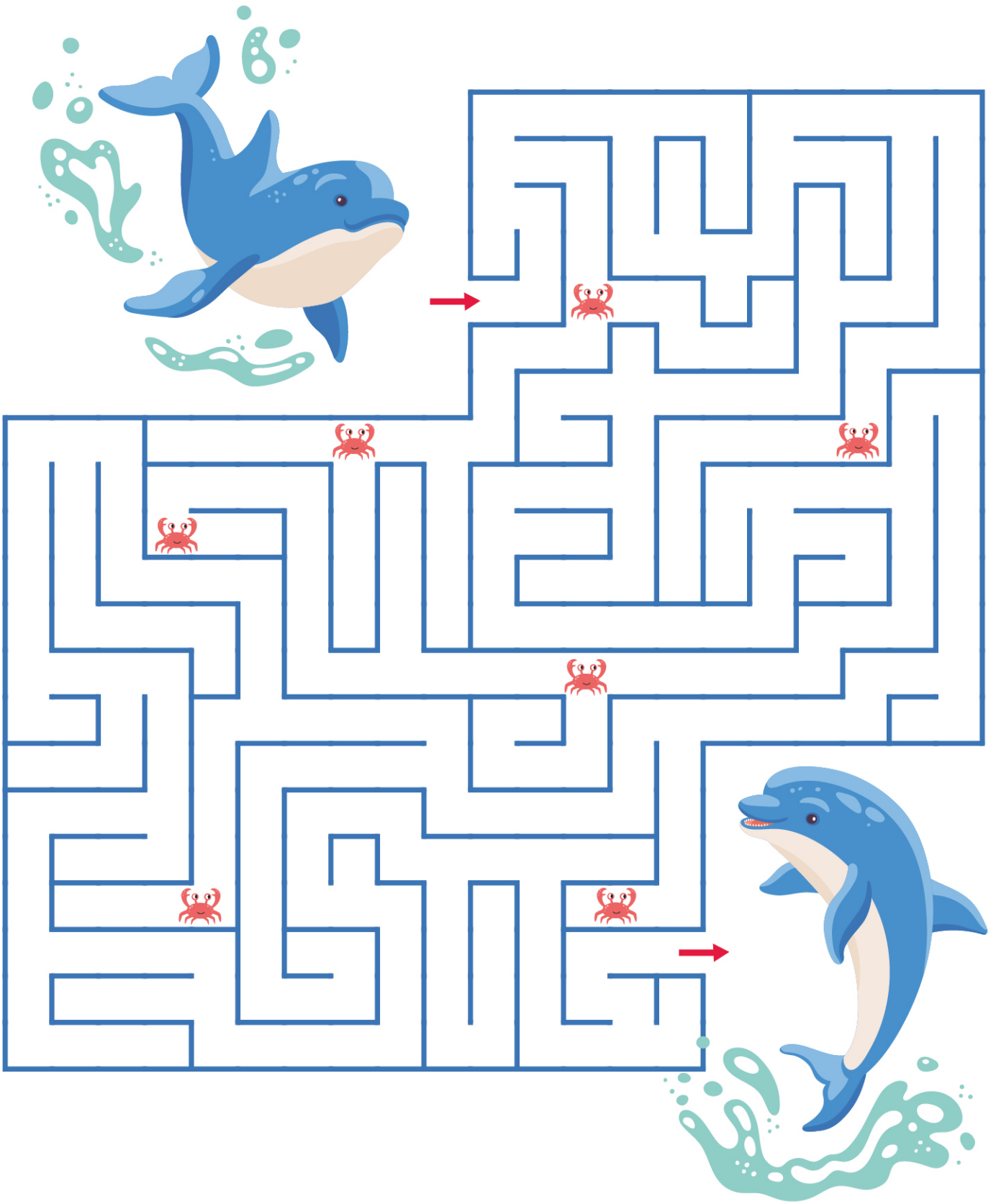

Breng de dolfijnen weer bij elkaar door de juiste weg door het doolhof te volgen. Let op voor de krabben!